Тренировочная работа по ИНФОРМАТИКЕ
11 класс
14 сентября 2017 года
Вариант ИН10101

Выполнена: ФИО_____ класс _____

Инструкция по выполнению работы

Работа состоит из двух частей, включающих в себя 27 заданий. Часть 1 содержит 23 задания с кратким ответом. Часть 2 содержит 4 задания с развёрнутым ответом.

На выполнение работы отводится 3 часа 55 минут (235 минут).

Ответы к заданиям 1–23 записываются в виде числа, последовательности букв или цифр.

Для выполнения заданий 24–27 Вам необходимо написать развёрнутый ответ в произвольной форме.

При выполнении заданий можно пользоваться черновиком. Записи в черновике не учитываются при оценивании работы.

Баллы, полученные Вами за выполненные задания, суммируются. Постарайтесь выполнить как можно больше заданий и набрать наибольшее количество баллов.

Желаем успеха!

© СтатГрад 2017−2018 уч. г. Публикация в Интернете или печатных изданиях без письменного согласия СтатГрад запрещена

В заданиях используются следующие соглашения.

1. Обозначения для логических связок (операций):
a) *отрицание* (инверсия, логическое НЕ) обозначается ¬ (например, ¬A);
b) *конъюнкция* (логическое умножение, логическое И) обозначается ∧ (например, A ∧ B) либо & (например, A & B);
c) *дизъюнкция* (логическое сложение, логическое ИЛИ) обозначается ∨ (например, A ∨ B) либо | (например, A | B);
d) *следование* (импликация) обозначается → (например, A → B);
e) *тождество* обозначается ≡ (например, A ≡ B); выражение A ≡ B истинно тогда и только тогда, когда значения A и B совпадают (либо они оба истинны, либо они оба ложны);
f) символ 1 используется для обозначения истины (истинного высказывания); символ 0 – для обозначения лжи (ложного высказывания).

2. Два логических выражения, содержащие переменные, называются *равносильными* (эквивалентными), если значения этих выражений совпадают при любых значениях переменных. Так, выражения A → B и (¬A) ∨ B равносильны, а A ∨ B и A ∧ B неравносильны (значения выражений разные, например при A = 1, B = 0).

3. Приоритеты логических операций: инверсия (отрицание), конъюнкция (логическое умножение), дизъюнкция (логическое сложение), импликация (следование), тождество. Таким образом, ¬A ∧ B ∨ C ∧ D означает то же, что и ((¬A) ∧ B) ∨ (C ∧ D).
Возможна запись A ∧ B ∧ C вместо (A ∧ B) ∧ C. То же относится и к дизъюнкции: возможна запись A ∨ B ∨ C вместо (A ∨ B) ∨ C.

4. Обозначения Мбайт и Кбайт используются в традиционном для информатики смысле – как обозначения единиц измерения, соотношение которых с единицей «байт» выражается степенью двойки.

© СтатГрад 2017−2018 уч. г. Публикация в Интернете или печатных изданиях без письменного согласия СтатГрад запрещена

Часть 1

Ответами к заданиям 1–23 являются число, последовательность букв или цифр. Впишите ответы в указанном месте без пробелов, запятых и других дополнительных символов.

1 Сколько единиц в двоичной записи числа 777_{16}?

Ответ: _____.

2 Логическая функция F задаётся выражением $z \wedge \neg w \wedge (y \to x)$.
На рисунке приведён фрагмент таблицы истинности функции F, содержащий **все** наборы аргументов, при которых функция F истинна.
Определите, какому столбцу таблицы истинности функции F соответствует каждая из переменных w, x, y, z.

Переменная 1	**Переменная 2**	**Переменная 3**	**Переменная 4**	**Функция**
???	**???**	**???**	**???**	***F***
1	0	0	0	1
1	0	1	0	1
1	0	1	1	1

В ответе напишите буквы w, x, y, z в том порядке, в котором идут соответствующие им столбцы (сначала – буква, соответствующая первому столбцу; затем – буква, соответствующая второму столбцу, и т.д.). Буквы в ответе пишите подряд, никаких разделителей между буквами ставить не нужно.
Пример. Пусть задано выражение $x \to y$, зависящее от двух переменных x и y, и таблица истинности:

Переменная 1	**Переменная 2**	**Функция**
???	**???**	***F***
0	0	1
0	1	0
1	0	1
1	1	1

Тогда первому столбцу соответствует переменная y, а второму столбцу соответствует переменная x. В ответе нужно написать: yx.

Ответ: _____.

© СтатГрад 2017−2018 уч. г. Публикация в Интернете или печатных изданиях без письменного согласия СтатГрад запрещена

3

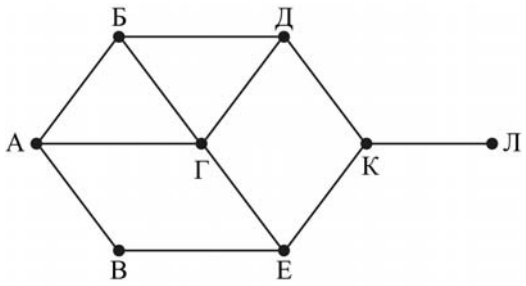

На рисунке схема дорог изображена в виде графа, в таблице содержатся сведения о длине этих дорог в километрах.

	П1	П2	П3	П4	П5	П6	П7	П8
П1				37				23
П2			25			44		46
П3		25						
П4	37				34		42	
П5				34		24	28	
П6		44			24		29	
П7				42	28	29		31
П8	23	46					31	

Так как таблицу и схему рисовали независимо друг от друга, то нумерация населённых пунктов в таблице никак не связана с буквенными обозначениями на графе. Определите длину дороги из пункта Б в пункт Г. В ответе запишите целое число.
ВНИМАНИЕ. Длины отрезков на схеме не отражают длины дорог.

Ответ: _____.

© СтатГрад 2017−2018 уч. г. Публикация в Интернете или печатных изданиях без письменного согласия СтатГрад запрещена

4 Ниже представлены две таблицы из базы данных. Каждая строка таблицы 2 содержит информацию о ребёнке и об одном из его родителей. Информация представлена значением поля ID в соответствующей строке таблицы 1. На основании приведённых данных определите, сколько всего внуков и внучек у Буряка Б.Ф.

Таблица 1

ID	Фамилия_И.О.	Пол
1224	Крицюк Д.К.	Ж
1225	Буряк Б.Ф.	М
1237	Семак В.А.	Ж
1243	Кахиани К.Г.	М
1258	Мазуркевич Л.А.	Ж
1262	Иштоян А.И.	Ж
1269	Буряк А.Б.	Ж
1290	Крук П.А.	Ж
1296	Буряк И.Б.	М
1307	Решко Г.Р.	Ж
1328	Мазуркевич А.П.	М
1353	Буряк Т.И.	Ж
1375	Буряк П.И.	М
1384	Сафина Р.Г.	Ж
1399	Онопко М.А.	Ж
1414	Мазуркевич П.А.	М
…	…	…

Таблица 2

ID_Родителя	ID_Ребёнка
1224	1269
1224	1296
1225	1269
1225	1296
1269	1237
1269	1399
1269	1414
1296	1353
1296	1375
1307	1353
1307	1375
1328	1237
1328	1399
1328	1414
1384	1258
1384	1290
…	…

Ответ: _____.

5 По каналу связи передаются сообщения, содержащие только четыре буквы: Р, Е, К, А; для передачи используется двоичный код, удовлетворяющий условию Фано. Для букв А, Р, Е используются такие кодовые слова: А: 111, Р: 0, Е: 100.

Укажите кратчайшее кодовое слово для буквы К. Если таких кодов несколько, укажите код с **наименьшим** числовым значением.

Примечание. Условие Фано означает, что ни одно кодовое слово не является началом другого кодового слова.

Ответ: _____.

© СтатГрад 2017−2018 уч. г. Публикация в Интернете или печатных изданиях без письменного согласия СтатГрад запрещена

6 Автомат получает на вход трёхзначное число. По этому числу строится новое число по следующим правилам.

1. Складываются отдельно первая и вторая цифры, а также вторая и третья цифры.
2. Полученные два числа записываются друг за другом в порядке неубывания без разделителей.

Пример. Исходное число: 872. Суммы: 8+7 = 15; 7+2 = 9. Результат: 915.
Укажите **наименьшее** число, при обработке которого автомат выдаёт результат 812.

Ответ: _____.

7

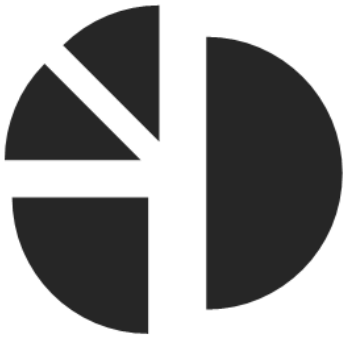

Дан фрагмент электронной таблицы.

	A	B	C	D
1	7		4	5
2	=B2+C2+D2	=C2	=(A1–D1)*(B1-3)	=(A1–D1)*C1

Какое целое число должно быть записано в ячейке B1, чтобы диаграмма, построенная по значениям ячеек диапазона A2:D2, соответствовала рисунку? Известно, что все значения ячеек из рассматриваемого диапазона неотрицательны.

Ответ: _____.

8 Запишите число, которое будет напечатано в результате выполнения следующей программы. Для Вашего удобства программа представлена на пяти языках программирования.

Бейсик	**Python**

`DIM S, N AS INTEGER`
`S = 25`
`N = 0`
`WHILE 400 < S*S`
`  S = S - 1`
`  N = N + 2`
`WEND`
`PRINT N`
	`s = 25`
	`n = 0`
	`while 400 < s*s:`
	`  s = s - 1`
	`  n = n + 2`
	`print(n)`

© СтатГрад 2017−2018 уч. г. Публикация в Интернете или печатных изданиях без письменного согласия СтатГрад запрещена

Алгоритмический язык

```
алг
нач
  цел s, n
  n := 0
  s := 25
  нц пока 400 < s*s
    s := s - 1
    n := n + 2
  кц
  вывод n
кон
```

Паскаль

```
var s, n: integer;
begin
  s := 25;
  n := 0;
  while 400 < s*s do
  begin
    s := s - 1;
    n := n + 2
  end;
  writeln(n)
end.
```

C++

```
#include <iostream>
using namespace std;
int main()
{
  int s = 25, n = 0;
  while (400 < s*s) {
    s = s - 1;
    n = n + 2;
  }
  cout << n << endl;
  return 0;
}
```

Ответ: _____.

9 Производится четырёхканальная (квадро) звукозапись с частотой дискретизации 32 кГц и 32-битным разрешением. Запись длится 3 минуты, её результаты записываются в файл, сжатие данных не производится. Определите приблизительно размер полученного файла в Мбайт. В качестве ответа укажите ближайшее к размеру файла целое число, кратное 10.

Ответ: _____.

10 Олег составляет таблицу кодовых слов для передачи сообщений, каждому сообщению соответствует своё кодовое слово. В качестве кодовых слов Олег использует 4-буквенные слова, в которых есть только буквы A, B, C, D, X, Y, Z, причём буквы X, Y и Z встречаются только на двух первых позициях, а буквы A, B, C, D – только на двух последних. Сколько различных кодовых слов может использовать Олег?

Ответ: _____.

© СтатГрад 2017−2018 уч. г. Публикация в Интернете или печатных изданиях без письменного согласия СтатГрад запрещена

11 Ниже на пяти языках программирования записаны рекурсивные функции F и G.

Бейсик

```
FUNCTION F(n)
  IF n > 2 THEN
    F = F(n-1) + G(n-2)
  ELSE
    F = n+1
  END IF
END FUNCTION

FUNCTION G(n)
  IF n > 2 THEN
    G = G(n-1) + F(n-2)
  ELSE
    G = n
  END IF
END FUNCTION
```

Паскаль

```
function F(n: integer): integer;
begin
  if n > 2 then
    F := F(n-1) + G(n-2)
  else
    F := n+1;
end;

function G(n: integer): integer;
begin
  if n > 2 then
    G := G(n-1) + F(n-2)
  else
    G := n;
end;
```

C++

```
int F(int n)
{
  if (n > 2)
    return F(n-1) + G(n-2);
  else
    return n+1;
}

int G(int n)
{
  if (n > 2)
    return G(n-1) + F(n-2);
  else
    return n;
}
```

Алгоритмический язык

```
алг цел F(цел n)
нач
  если n > 2
    то
      знач := F(n-1) + G(n-2)
    иначе
      знач := n+1
  все
кон

алг цел G(цел n)
нач
  если n > 2
    то
      знач := G(n-1) + F(n-2)
    иначе
      знач := n
  все
кон
```

© СтатГрад 2017−2018 уч. г. Публикация в Интернете или печатных изданиях без письменного согласия СтатГрад запрещена

Python	

`def F(n):`
`  if n > 2:`
`  return F(n-1) + G(n-2)`
`  else:`
`  return n+1`
 	
`def G(n):`
`  if n > 2:`
`  return G(n-1) + F(n-2)`
`  else:`
`  return n`	

Чему будет равно значение, вычисленное при выполнении вызова F(7)?

Ответ: _____.

12 В терминологии сетей TCP/IP маской сети называется двоичное число, определяющее, какая часть IP-адреса узла сети относится к адресу сети, а какая – к адресу самого узла в этой сети. При этом в маске сначала (в старших разрядах) стоят единицы, а затем с некоторого места – нули. Обычно маска записывается по тем же правилам, что и IP-адрес – в виде четырёх байтов, причём каждый байт записывается в виде десятичного числа. Адрес сети получается в результате применения поразрядной конъюнкции к заданному IP-адресу узла и маске.
Например, если IP-адрес узла равен 231.32.255.131, а маска равна 255.255.240.0, то адрес сети равен 231.32.240.0.

Для узла с IP-адресом 93.138.88.47 адрес сети равен 93.138.80.0. Чему равен третий слева байт маски? Ответ запишите в виде десятичного числа.

Ответ: _____.

13 При регистрации в компьютерной системе каждому пользователю выдаётся пароль, состоящий из 20 символов и содержащий только символы из 8-символьного набора: A, B, C, D, E, F, G, H. В базе данных для хранения сведений о каждом пользователе отведено одинаковое минимально возможное целое число байт. При этом используют посимвольное кодирование паролей, все символы кодируют одинаковым минимально возможным количеством бит. Кроме собственно пароля для каждого пользователя в системе хранятся дополнительные сведения, для чего выделено 12 байт на каждого пользователя.

Сколько байт нужно для хранения сведений о 25 пользователях? В ответе запишите только целое число – количество байт.

Ответ: _____.

© СтатГрад 2017−2018 уч. г. Публикация в Интернете или печатных изданиях без письменного согласия СтатГрад запрещена

14 Исполнитель Редактор получает на вход строку цифр и преобразует её. Редактор может выполнять две команды, в обеих командах *v* и *w* обозначают цепочки цифр.

А) **заменить** (*v*, *w*).

Эта команда заменяет в строке первое слева вхождение цепочки *v* на цепочку *w*. Например, выполнение команды

заменить (111, 27)

преобразует строку 05111150 в строку 0527150.

Если в строке нет вхождений цепочки *v*, то выполнение команды **заменить** (*v*, *w*) не меняет эту строку.

Б) **нашлось** (*v*).

Эта команда проверяет, встречается ли цепочка *v* в строке исполнителя Редактор. Если она встречается, то команда возвращает логическое значение «истина», в противном случае возвращает значение «ложь». Строка исполнителя при этом не изменяется.

Цикл
    ПОКА *условие*
        последовательность команд
    КОНЕЦ ПОКА

выполняется, пока условие истинно.

В конструкции
    ЕСЛИ *условие*
        ТО *команда1*
        ИНАЧЕ *команда2*
    КОНЕЦ ЕСЛИ

выполняется *команда1* (если условие истинно) или *команда2* (если условие ложно).

Какая строка получится в результате применения приведённой ниже программы к строке, состоящей из 85 идущих подряд цифр 7? В ответе запишите полученную строку.

```
НАЧАЛО
ПОКА нашлось (333) ИЛИ нашлось (777)
  ЕСЛИ нашлось (333)
     ТО заменить (333, 7)
     ИНАЧЕ заменить (777, 3)
  КОНЕЦ ЕСЛИ
КОНЕЦ ПОКА
КОНЕЦ
```

Ответ: _____.

© СтатГрад 2017−2018 уч. г. Публикация в Интернете или печатных изданиях без письменного согласия СтатГрад запрещена

15

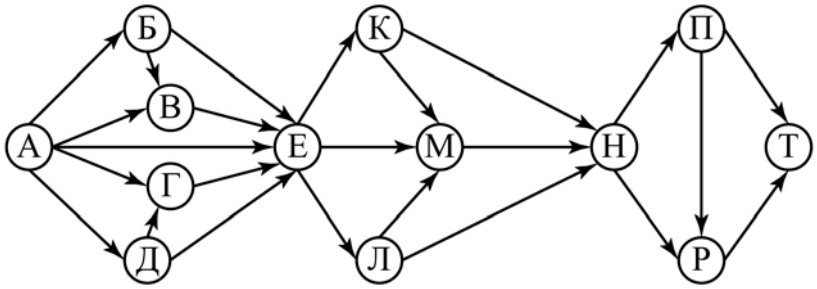

На рисунке – схема дорог, связывающих города А, Б, В, Г, Д, Е, К, Л, М, Н, П, Р, Т. По каждой дороге можно двигаться только в одном направлении, указанном стрелкой.
Сколько существует различных путей из города А в город Т?

Ответ: _____.

16 В системе счисления с основанием N запись числа 93_{10} оканчивается на 2 и содержит не менее трёх цифр. Чему равно число N?

Ответ: _____.

17 В языке запросов поискового сервера для обозначения логической операции «ИЛИ» используется символ «|», а для логической операции «И» – символ «&».
В таблице приведены запросы и количество найденных по ним страниц некоторого сегмента сети Интернет.

Запрос	**Найдено страниц (в тысячах)**
Линкор | Корвет	3400
Линкор & Корвет	1300
Линкор	2100

Какое количество страниц (в тысячах) будет найдено по запросу *Корвет*?
Считается, что все запросы выполнялись практически одновременно, так что набор страниц, содержащих все искомые слова, не изменялся за время выполнения запросов.

Ответ: _____.

© СтатГрад 2017−2018 уч. г. Публикация в Интернете или печатных изданиях без письменного согласия СтатГрад запрещена

18 На числовой прямой даны два отрезка: $P = [17, 40]$ и $Q = [20, 57]$. Отрезок A таков, что приведённая ниже формула истинна при любом значении переменной x:

$$\neg(x \in A) \to (((x \in P) \wedge (x \in Q)) \to (x \in A))$$

Какова **наименьшая** возможная длина отрезка A?

Ответ: _____.

19 Ниже представлен записанный на разных языках программирования фрагмент одной и той же программы. В программе описан одномерный целочисленный массив A; в представленном фрагменте обрабатываются элементы массива с индексами от 1 до 10.

Бейсик

```
n = 10
d = 6
FOR j = 1 TO d
  s = A(1)
  FOR i = 1 TO n-1
    A(i) = A(i+1)
  NEXT i
  A(10) = s
NEXT j
```

Паскаль

```
n := 10;
d := 6;
for j:=1 to d do begin
  s := A[1];
  for i:=1 to n-1 do begin
    A[i] := A[i+1];
  end;
  A[10] := s;
end;
```

C++

```
n = 10;
d = 6;
for (j = 1; j <= d; j++) {
  s = A[1];
  for (i = 1; i <= n-1; i++) {
    A[i] = A[i+1];
  }
  A[10] = s;
}
```

Алгоритмический язык

```
n := 10
d := 6
нц для j от 1 до d
  s := A[1]
  нц для i от 1 до n-1
    A[i] := A[i+1]
  кц
  A[10]:= s
кц
```

Python

```
n = 10
d = 6
for j in range(1,d+1):
  s = A[1]
  for i in range(1,n):
    A[i] = A[i+1]
  A[10] = s
```

Перед началом выполнения программы эти элементы массива имели значения 0, 1, 2, 3, 4, 5, 4, 3, 2, 1 (т.е. A[1] = 0; A[2] = 1; …; A[10] = 1).
Значение какого из этих элементов массива будет **наибольшим** после выполнения фрагмента программы? В ответе укажите индекс элемента – число от 1 до 10.

Ответ: _____.

© СтатГрад 2017−2018 уч. г. Публикация в Интернете или печатных изданиях без письменного согласия СтатГрад запрещена

20 Ниже на пяти языках программирования записан алгоритм. Получив на вход число *x*, этот алгоритм печатает два числа: *a* и *b*. Укажите **наибольшее** из таких чисел *x*, при вводе которых алгоритм печатает сначала 3, а потом 14.

Бейсик

```
DIM X, A, B AS INTEGER
INPUT X
A = 0: B = 0
WHILE X > 0
  A = A + 1
  IF X MOD 2 = 0 THEN
    B = B + X MOD 10
  END IF
  X = X \ 10
WEND
PRINT A
PRINT B
```

Паскаль

```
var x, a, b: integer;
begin
  readln(x);
  a := 0; b := 0;
  while x > 0 do
  begin
    a := a + 1;
    if x mod 2= 0 then
      b := b + x mod 10;
    x := x div 10;
  end;
  writeln(a); write(b);
end.
```

C++

```
#include <iostream>
using namespace std;
int main()
{
  int x, a, b;
  cin >> x;
  a = 0; b = 0;
  while (x > 0) {
    a = a+1;
    if (x%2 == 0) {
      b = b + x%10;
    }
    x = x / 10;
  }
  cout << a << endl << b << endl;
  return 0;
}
```

Алгоритмический язык

```
алг
нач
  цел x, a, b
  ввод x
  a := 0; b := 0
  нц пока x > 0
    a := a+1
    если mod(x,2)=0
      то b := b + mod(x,10)
    все
    x := div(x,10)
  кц
  вывод a, нс, b
кон
```

Python

```
x = int(input())
a=0; b=0
while x>0:
  a = a+1
  if x%2==0:
    b += x%10
  x = x//10
print(a, b)
```

Ответ: _____.

© СтатГрад 2017−2018 уч. г. Публикация в Интернете или печатных изданиях без письменного согласия СтатГрад запрещена

21 Напишите в ответе **наименьшее** значение входной переменной *k*, при котором программа выдаёт ответ 11. Для Вашего удобства программа приведена на пяти языках программирования.

Бейсик

```
DIM K, I AS LONG
INPUT K
I = 1
WHILE F(I) < K
  I = I + 1
WEND
PRINT I

FUNCTION F(N)
  F = N * N
END FUNCTION
```

C++

```
#include <iostream>
using namespace std;

long f(long n) {
  return n * n;
}

int main()
{
  long k, i;
  cin >> k;
  i = 1;
  while (f(i) < k)
    i++;
  cout << i;
  return 0;
}
```

Алгоритмический язык

```
алг
нач
  цел k, i
  ввод k
  i := 1
  нц пока f(i) < k
    i := i + 1
  кц
  вывод i
кон

алг цел f(цел n)
нач
  знач := n * n
кон
```

Паскаль

```
var
  k, i : longint;

function f(n: longint): longint;
begin
  f := n * n;
end;

begin
  readln(k);
  i := 1;
  while f(i) < k do
    i := i+1;
  writeln(i)
end.
```

Python

```
def f(n):
  return n*n

k = int(input())
i = 1
while f(i) < k:
  i += 1
print (i)
```

Ответ: _____.

© СтатГрад 2017−2018 уч. г. Публикация в Интернете или печатных изданиях без письменного согласия СтатГрад запрещена

22 Исполнитель Тренер преобразует число на экране.
У исполнителя есть две команды, которым присвоены номера:
1. Прибавить 1
2. Прибавить 2
Первая команда увеличивает число на экране на 1, вторая увеличивает его на 2.
Программа для исполнителя Тренер – это последовательность команд.
Сколько существует программ, для которых при исходном числе 1 результатом является число 11?

Ответ: _____.

23 Сколько существует различных наборов значений логических переменных $x_1, x_2, \ldots x_8$, $y_1, y_2, \ldots y_8$, которые удовлетворяют всем перечисленным ниже условиям?
$(x_1 \to x_2) \wedge (y_1 \to y_2) = 1$
$(x_2 \to x_3) \wedge (y_2 \to y_3) = 1$
…
$(x_7 \to x_8) \wedge (y_7 \to y_8) = 1$

В ответе **<u>не нужно</u>** перечислять все различные наборы значений переменных $x_1, x_2, \ldots x_8, y_1, y_2, \ldots y_8$, при которых выполнена данная система равенств. В качестве ответа Вам нужно указать количество таких наборов.

Ответ: _____.

© СтатГрад 2017−2018 уч. г. Публикация в Интернете или печатных изданиях без письменного согласия СтатГрад запрещена

Часть 2

Для записи ответов на задания этой части (24–27) используйте отдельный лист. Запишите сначала номер задания (24, 25 и т. д.), а затем полное решение. Ответы записывайте чётко и разборчиво.

24 Даны целые числа A и B, $0 \le B \le A$. Последовательно вычисляются значения $A - 1$, $A - 1 - 2$, $A - 1 - 2 - 3$ и т.д. Необходимо вывести **наибольшее** из этих значений, которое меньше B.

Для решения этой задачи ученик написал программу, но, к сожалению, его программа неправильная.

Ниже эта программа для Вашего удобства приведена на пяти языках программирования.

Паскаль

```
var a, b, s, k: integer;
begin
  read(a,b);
  if not ((0<=b) and (b<=a)) then
    writeln('Неверные данные')
  else begin
    s := 0;
    k := 0;
    while s > b do begin
      k := k+1;
      s := s-k;
    end;
    writeln(s)
  end
end.
```

Python

```
a = int(input())
b = int(input())
if not 0<=b<=a:
  print("Неверные данные")
else:
  s = 0
  k = 0
  while s > b:
    k = k+1
    s = s-k
  print(s)
```

Алгоритмический язык

```
алг
нач
  цел a, b, s, k
  ввод a, b
  если не 0<=b<=a
    то
      вывод "Неверные данные"
    иначе
      s := 0
      k := 0
      нц пока s > b
        k := k+1
        s := s-k
      кц
      вывод s
  все
кон
```

Бейсик

```
DIM A,B,S,K AS INTEGER
INPUT A, B
IF NOT (0<=B AND B<=A) THEN
  PRINT "Неверные данные"
ELSE
  S = 0
  K = 0
  WHILE S > B
    K = K + 1
    S = S - K
  WEND
  PRINT S
END IF
END
```

© СтатГрад 2017−2018 уч. г. Публикация в Интернете или печатных изданиях без письменного согласия СтатГрад запрещена

C++

```
#include <iostream>
using namespace std;
int main(){
  int a, b, s, k;
  cin >> a >> b;
  if (!(0<=b && b<=a))
    cout << "Неверные данные";
  else {
    s = 0;
    k = 0;
    while (s > b) {
        k = k+1;
        s = s-k;
    }
    cout << s;
  }
  return 0;
}
```

Последовательно выполните следующее.

1. Напишите, что выведет эта программа при вводе чисел 12345 и 1234.
2. Приведите пример таких значений *A* и *B*, при вводе которых программа выведет правильный числовой ответ.
3. Найдите в программе все ошибки (их может быть одна или несколько). Для каждой ошибки выпишите строку, в которой она допущена, и приведите эту же строку в исправленном виде.

Достаточно указать ошибки и способ их исправления для одного языка программирования.

Обратите внимание: Вам нужно исправить приведённую программу, а не написать свою. Вы можете только заменять ошибочные строки, но не можете удалять строки или добавлять новые. Заменять следует только ошибочные строки: за исправления, внесённые в строки, не содержащие ошибок, баллы будут снижаться.

© СтатГрад 2017−2018 уч. г. Публикация в Интернете или печатных изданиях без письменного согласия СтатГрад запрещена

25 Дан массив, содержащий 2018 положительных целых чисел, не превышающих 10000. Необходимо найти и вывести **максимальный** из тех элементов этого массива, десятичная и шестнадцатеричная запись которых заканчивается одним и тем же символом. Если таких чисел в массиве нет, ответ считается равным нулю.
Например, для массива из четырёх элементов, равных 80, 91, 162 и 250, в ответе должно получиться 162. В шестнадцатеричном виде эти числа записываются как 50, 5B, A2 и FA. Последний символ в десятичной и шестнадцатеричной записи совпадает у первого и третьего числа, большее из них – третье, то есть 162.

Исходные данные объявлены так, как показано ниже. Запрещается использовать переменные, не описанные ниже, но разрешается не использовать часть из описанных.

Бейсик

```
CONST N=2018
DIM A(N) AS INTEGER
DIM I, M, K AS INTEGER
FOR I = 1 TO N
    INPUT A(I)
NEXT I
…
END
```

Python

```
# допускается также использо-
# вание целочисленных
# переменных m, k
a = []
N = 2018
for i in range(0, N):
    a.append(int(input()))
…
```

Алгоритмический язык

```
алг
нач
    цел N=2018
    целтаб a[1:N]
    цел i, m, k
    нц для i от 1 до N
        ввод a[i]
    кц
    …
кон
```

Паскаль

```
const
    N=2018;
var
    a: array [1..N] of integer;
    i, m, k: integer;
begin
    for i:=1 to N do
        readln(a[i]);
    …
end.
```

C++

```
#include <iostream>
using namespace std;
const int N = 2018;
int main(){
    int a[N];
    int i, m, k;
    for (i=0; i<N; i++)
        cin >> a[i];
    …
    return 0;
}
```

© СтатГрад 2017−2018 уч. г. Публикация в Интернете или печатных изданиях без письменного согласия СтатГрад запрещена

В качестве ответа необходимо привести фрагмент программы, который должен находиться на месте многоточия. Вы можете записать решение также на другом языке программирования (укажите название и версию языка программирования). В этом случае Вы должны использовать те же самые исходные данные и переменные, какие были предложены в условии.

26 Два игрока, Петя и Ваня, играют в следующую игру. Перед игроками лежит куча камней. Игроки ходят по очереди, первый ход делает Петя. За один ход игрок может добавить в кучу **один** камень или увеличить количество камней в куче в **три** раза. Например, имея кучу из 15 камней, за один ход можно получить кучу из 16 или 45 камней. У каждого игрока, чтобы делать ходы, есть неограниченное количество камней.

Игра завершается в тот момент, когда количество камней в куче становится не менее 38. Победителем считается игрок, сделавший последний ход, то есть первым получивший кучу, в которой будет 38 или больше камней.

В начальный момент в куче было S камней, $1 \le S \le 37$.

Будем говорить, что игрок имеет ***выигрышную стратегию***, если он может выиграть при любых ходах противника. Описать стратегию игрока – значит описать, какой ход он должен сделать в любой ситуации, которая ему может встретиться при различной игре противника.

Выполните следующие задания. Во всех случаях обосновывайте свой ответ.

1. У кого из игроков есть выигрышная стратегия при $S = 12$? Опишите эту стратегию.
2. Укажите два таких значения S, при которых у Пети есть выигрышная стратегия, причём Петя не может выиграть за один ход, но Петя может выиграть своим вторым ходом независимо от того, как будет ходить Ваня.

   Для каждого из указанных значений S опишите выигрышную стратегию Пети.
3. Укажите значение S, при котором у Вани есть выигрышная стратегия, позволяющая ему выиграть первым или вторым ходом при любой игре Пети, однако у Вани нет стратегии, которая позволит ему гарантированно выиграть 1-м ходом.

   Для указанного значения S опишите выигрышную стратегию Вани. Постройте в виде рисунка или таблицы дерево всех партий, возможных при этой выигрышной стратегии Вани. На рёбрах дерева указывайте, кто делает ход, в узлах – количество камней в позиции.

© СтатГрад 2017−2018 уч. г. Публикация в Интернете или печатных изданиях без письменного согласия СтатГрад запрещена

27 Дан набор из N целых положительных чисел. Для каждого числа вычисляется сумма двух последних цифр в его десятичной записи (для однозначных чисел предпоследняя цифра считается равной нулю). Необходимо определить, какая сумма при этом получается чаще всего. Если таких сумм несколько, необходимо вывести **наибольшую** из них.

Напишите эффективную по времени и по памяти программу для решения этой задачи.

Программа считается эффективной по времени, если при увеличении количества исходных чисел N в k раз время работы программы увеличивается не более чем в k раз.

Программа считается эффективной по памяти, если память, необходимая для хранения всех переменных программы, не превышает 1 Кбайт и не увеличивается с ростом N.

Максимальная оценка за правильную (не содержащую синтаксических ошибок и дающую правильный ответ при любых допустимых входных данных) программу, эффективную по времени и по памяти, – 4 балла.

Максимальная оценка за правильную программу, эффективную только по времени или только по памяти, – 3 балла.

Максимальная оценка за правильную программу, не удовлетворяющую требованиям эффективности, – 2 балла.

Вы можете сдать **одну** или **две** программы решения задачи. Если Вы сдадите две программы, каждая из них будет оцениваться независимо от другой, итоговой станет **бóльшая** из двух оценок.

Перед текстом программы кратко опишите алгоритм решения. Укажите использованный язык программирования и его версию.

Описание входных и выходных данных

В первой строке входных данных задаётся количество чисел N ($1 \le N \le 1000$). В каждой из последующих N строк записано одно натуральное число, не превышающее 10000.

Пример входных данных:

```
5
15
417
123
6
4841
```

Пример выходных данных для приведённого выше примера входных данных:

```
6
```

Суммы двух последних цифр для чисел из данного набора равны 6, 8, 5, 6, 5. Чаще других (по два раза) встречаются 6 и 5, в ответе выводится бóльшая из этих сумм.

© СтатГрад 2017–2018 уч. г. Публикация в Интернете или печатных изданиях без письменного согласия СтатГрад запрещена

Тренировочная работа по ИНФОРМАТИКЕ
11 класс
14 сентября 2017 года
Вариант ИН10102

Выполнена: ФИО_____ класс _____

Инструкция по выполнению работы

Работа состоит из двух частей, включающих в себя 27 заданий. Часть 1 содержит 23 задания с кратким ответом. Часть 2 содержит 4 задания с развёрнутым ответом.

На выполнение работы отводится 3 часа 55 минут (235 минут).

Ответы к заданиям 1–23 записываются в виде числа, последовательности букв или цифр.

Для выполнения заданий 24–27 Вам необходимо написать развёрнутый ответ в произвольной форме.

При выполнении заданий можно пользоваться черновиком. Записи в черновике не учитываются при оценивании работы.

Баллы, полученные Вами за выполненные задания, суммируются. Постарайтесь выполнить как можно больше заданий и набрать наибольшее количество баллов.

Желаем успеха!

© СтатГрад 2017−2018 уч. г. Публикация в Интернете или печатных изданиях без письменного согласия СтатГрад запрещена

В заданиях используются следующие соглашения.

1. Обозначения для логических связок (операций):
a) *отрицание* (инверсия, логическое НЕ) обозначается ¬ (например, ¬A);
b) *конъюнкция* (логическое умножение, логическое И) обозначается ∧ (например, A ∧ B) либо & (например, A & B);
c) *дизъюнкция* (логическое сложение, логическое ИЛИ) обозначается ∨ (например, A ∨ B) либо | (например, A | B);
d) *следование* (импликация) обозначается → (например, A → B);
e) *тождество* обозначается ≡ (например, A ≡ B); выражение A ≡ B истинно тогда и только тогда, когда значения A и B совпадают (либо они оба истинны, либо они оба ложны);
f) символ 1 используется для обозначения истины (истинного высказывания); символ 0 – для обозначения лжи (ложного высказывания).

2. Два логических выражения, содержащие переменные, называются *равносильными* (эквивалентными), если значения этих выражений совпадают при любых значениях переменных. Так, выражения A → B и (¬A) ∨ B равносильны, а A ∨ B и A ∧ B неравносильны (значения выражений разные, например при A = 1, B = 0).

3. Приоритеты логических операций: инверсия (отрицание), конъюнкция (логическое умножение), дизъюнкция (логическое сложение), импликация (следование), тождество. Таким образом, ¬A ∧ B ∨ C ∧ D означает то же, что и ((¬A) ∧ B) ∨ (C ∧ D).
Возможна запись A ∧ B ∧ C вместо (A ∧ B) ∧ C. То же относится и к дизъюнкции: возможна запись A ∨ B ∨ C вместо (A ∨ B) ∨ C.

4. Обозначения Мбайт и Кбайт используются в традиционном для информатики смысле – как обозначения единиц измерения, соотношение которых с единицей «байт» выражается степенью двойки.

© СтатГрад 2017−2018 уч. г. Публикация в Интернете или печатных изданиях без письменного согласия СтатГрад запрещена

Часть 1

Ответами к заданиям 1–23 являются число, последовательность букв или цифр. Впишите ответы в указанном месте без пробелов, запятых и других дополнительных символов.

1 Сколько единиц в двоичной записи числа 777_8?

Ответ: _____.

2 Логическая функция F задаётся выражением $z \wedge \neg y \wedge (w \to x)$.
На рисунке приведён фрагмент таблицы истинности функции F, содержащий **все** наборы аргументов, при которых функция F истинна.
Определите, какому столбцу таблицы истинности функции F соответствует каждая из переменных w, x, y, z.

Переменная 1	**Переменная 2**	**Переменная 3**	**Переменная 4**	**Функция**
???	**???**	**???**	**???**	***F***
1	0	0	0	1
1	0	1	0	1
1	0	1	1	1

В ответе напишите буквы w, x, y, z в том порядке, в котором идут соответствующие им столбцы (сначала – буква, соответствующая первому столбцу; затем – буква, соответствующая второму столбцу, и т.д.). Буквы в ответе пишите подряд, никаких разделителей между буквами ставить не нужно.
Пример. Пусть задано выражение $x \to y$, зависящее от двух переменных x и y, и таблица истинности:

Переменная 1	**Переменная 2**	**Функция**
???	**???**	***F***
0	0	1
0	1	0
1	0	1
1	1	1

Тогда первому столбцу соответствует переменная y, а второму столбцу соответствует переменная x. В ответе нужно написать: yx.

Ответ: _____.

© СтатГрад 2017−2018 уч. г. Публикация в Интернете или печатных изданиях без письменного согласия СтатГрад запрещена

3

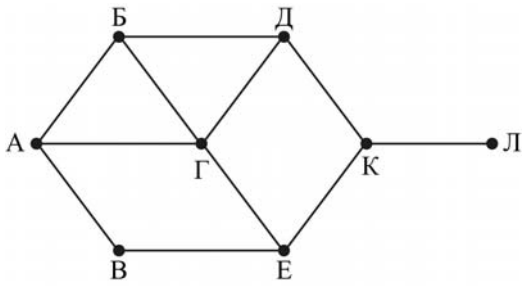

На рисунке схема дорог изображена в виде графа, в таблице содержатся сведения о длине этих дорог в километрах.

	П1	**П2**	**П3**	**П4**	**П5**	**П6**	**П7**	**П8**
П1		62				84	56	58
П2	62		46	92				
П3		46				74		
П4		92			50			88
П5				50				
П6	84		74				68	
П7	56					68		48
П8	58			88			48	

Так как таблицу и схему рисовали независимо друг от друга, то нумерация населённых пунктов в таблице никак не связана с буквенными обозначениями на графе. Определите длину дороги из пункта Б в пункт Г. В ответе запишите целое число.
ВНИМАНИЕ. Длины отрезков на схеме не отражают длины дорог.

Ответ: _____.

© СтатГрад 2017−2018 уч. г. Публикация в Интернете или печатных изданиях без письменного согласия СтатГрад запрещена

4 Ниже представлены две таблицы из базы данных. Каждая строка таблицы 2 содержит информацию о ребёнке и об одном из его родителей. Информация представлена значением поля ID в соответствующей строке таблицы 1. На основании приведённых данных определите, сколько всего внуков и внучек у Кравец Д.К.

Таблица 1

ID	Фамилия_И.О.	Пол
866	Кравец Д.К.	Ж
867	Тошич Б.Ф.	М
879	Гонтарь В.А.	Ж
885	Крон К.Г.	М
900	Кислюк Л.А.	Ж
904	Петраш А.И.	М
911	Тошич А.Б.	Ж
932	Петраш П.А.	Ж
938	Тошич И.Б.	М
949	Седых Г.Р.	Ж
970	Кислюк А.П.	М
995	Тошич Т.И.	Ж
1017	Тошич П.И.	М
1026	Мухина Р.Г.	Ж
1041	Сайко М.А.	Ж
1056	Кислюк П.А.	М
…	…	…

Таблица 2

ID_Родителя	ID_Ребёнка
866	911
866	938
867	911
867	938
911	879
911	1041
904	900
938	995
938	1017
949	995
949	1017
970	879
970	1041
904	932
1026	900
1026	932
…	…

Ответ: _____.

5 По каналу связи передаются сообщения, содержащие только четыре буквы: М, О, Р, Е; для передачи используется двоичный код, удовлетворяющий условию Фано. Для букв О, Р, Е используются такие кодовые слова: О: 111, Р: 0, Е: 100.

Укажите кратчайшее кодовое слово для буквы М. Если таких кодов несколько, укажите код с **наибольшим** числовым значением.

Примечание. Условие Фано означает, что ни одно кодовое слово не является началом другого кодового слова.

Ответ: _____.

© СтатГрад 2017−2018 уч. г. Публикация в Интернете или печатных изданиях без письменного согласия СтатГрад запрещена

6 Автомат получает на вход трёхзначное число. По этому числу строится новое число по следующим правилам.

1. Складываются отдельно первая и вторая цифры, а также вторая и третья цифры.
2. Полученные два числа записываются друг за другом в порядке неубывания без разделителей.

Пример. Исходное число: 872. Суммы: 8+7 = 15; 7+2 = 9. Результат: 915.

Укажите **наименьшее** число, при обработке которого автомат выдаёт результат 714.

Ответ: _____.

7

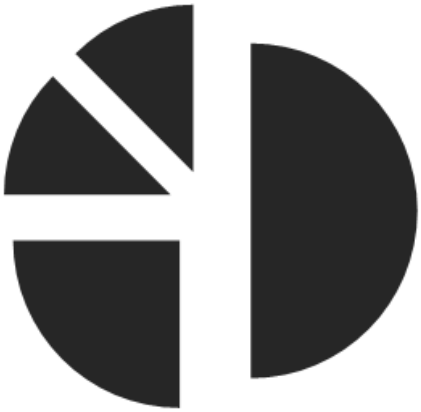

Дан фрагмент электронной таблицы.

	A	B	C	D
1	9		2	5
2	=B2+C2+D2	=C2	=(A1–D1)*(B1–5)	=(A1–D1)*C1

Какое целое число должно быть записано в ячейке B1, чтобы диаграмма, построенная по значениям ячеек диапазона A2:D2, соответствовала рисунку? Известно, что все значения ячеек из рассматриваемого диапазона неотрицательны.

Ответ: _____.

8 Запишите число, которое будет напечатано в результате выполнения следующей программы. Для Вашего удобства программа представлена на пяти языках программирования.

Бейсик	**Python**

`DIM S, N AS INTEGER`
`S = 25`
`N = 0`
`WHILE 400 < S*S`
`  S = S - 1`
`  N = N + 3`
`WEND`
`PRINT N`
	`s = 25`
	`n = 0`
	`while 400 < s*s:`
	`  s = s - 1`
	`  n = n + 3`
	`print(n)`

© СтатГрад 2017−2018 уч. г. Публикация в Интернете или печатных изданиях без письменного согласия СтатГрад запрещена

Алгоритмический язык

```
алг
нач
  цел s, n
  n := 0
  s := 25
  нц пока 400 < s*s
    s := s - 1
    n := n + 3
  кц
  вывод n
кон
```

Паскаль

```
var s, n: integer;
begin
  s := 25;
  n := 0;
  while 400 < s*s do
  begin
    s := s - 1;
    n := n + 3
  end;
  writeln(n)
end.
```

C++

```
#include <iostream>
using namespace std;
int main()
{
  int s = 25, n = 0;
  while (400 < s*s) {
    s = s - 1;
    n = n + 3;
  }
  cout << n << endl;
  return 0;
}
```

Ответ: _____.

9 Производится двухканальная (стерео) звукозапись с частотой дискретизации 32 кГц и 32-битным разрешением. Запись длится 3 минуты, её результаты записываются в файл, сжатие данных не производится. Определите приблизительно размер полученного файла в Мбайт. В качестве ответа укажите ближайшее к размеру файла целое число, кратное 5.

Ответ: _____.

10 Олег составляет таблицу кодовых слов для передачи сообщений, каждому сообщению соответствует своё кодовое слово. В качестве кодовых слов Олег использует 4-буквенные слова, в которых есть только буквы A, B, C, D, E, X, Z, причём буквы X и Z встречаются только на двух первых позициях, а буквы A, B, C, D, E – только на двух последних. Сколько различных кодовых слов может использовать Олег?

Ответ: _____.

© СтатГрад 2017−2018 уч. г. Публикация в Интернете или печатных изданиях без письменного согласия СтатГрад запрещена

11 Ниже на пяти языках программирования записаны рекурсивные функции F и G.

Бейсик

```
FUNCTION F(n)
  IF n > 2 THEN
    F = F(n-1) + G(n-2)
  ELSE
    F = n+1
  END IF
END FUNCTION

FUNCTION G(n)
  IF n > 2 THEN
    G = G(n-1) + F(n-2)
  ELSE
    G = n
  END IF
END FUNCTION
```

Паскаль

```
function F(n: integer): integer;
begin
  if n > 2 then
    F := F(n-1) + G(n-2)
  else
    F := n+1;
end;

function G(n: integer): integer;
begin
  if n > 2 then
    G := G(n-1) + F(n-2)
  else
    G := n;
end;
```

C++

```
int F(int n)
{
  if (n > 2)
    return F(n-1) + G(n-2);
  else
    return n+1;
}

int G(int n)
{
  if (n > 2)
    return G(n-1) + F(n-2);
  else
    return n;
}
```

Алгоритмический язык

```
алг цел F(цел n)
нач
  если n > 2
    то
      знач := F(n-1) + G(n-2)
    иначе
      знач := n+1
  все
кон

алг цел G(цел n)
нач
  если n > 2
    то
      знач := G(n-1) + F(n-2)
    иначе
      знач := n
  все
кон
```

© СтатГрад 2017−2018 уч. г. Публикация в Интернете или печатных изданиях без письменного согласия СтатГрад запрещена

Python

```
def F(n):
  if n > 2:
    return F(n-1) + G(n-2)
  else:
    return n+1

def G(n):
  if n > 2:
    return G(n-1) + F(n-2)
  else:
    return n
```

Чему будет равно значение, вычисленное при выполнении вызова G(7)?

Ответ: _____.

12 В терминологии сетей TCP/IP маской сети называется двоичное число, определяющее, какая часть IP-адреса узла сети относится к адресу сети, а какая – к адресу самого узла в этой сети. При этом в маске сначала (в старших разрядах) стоят единицы, а затем с некоторого места – нули. Обычно маска записывается по тем же правилам, что и IP-адрес – в виде четырёх байтов, причём каждый байт записывается в виде десятичного числа. Адрес сети получается в результате применения поразрядной конъюнкции к заданному IP-адресу узла и маске.
Например, если IP-адрес узла равен 231.32.255.131, а маска равна 255.255.240.0, то адрес сети равен 231.32.240.0.

Для узла с IP-адресом 93.138.96.47 адрес сети равен 93.138.64.0. Чему равен третий слева байт маски? Ответ запишите в виде десятичного числа.

Ответ: _____.

13 При регистрации в компьютерной системе каждому пользователю выдаётся пароль, состоящий из 20 символов и содержащий только символы из 8-символьного набора: A, B, C, D, E, F, G, H. В базе данных для хранения сведений о каждом пользователе отведено одинаковое минимально возможное целое число байт. При этом используют посимвольное кодирование паролей, все символы кодируют одинаковым минимально возможным количеством бит. Кроме собственно пароля для каждого пользователя в системе хранятся дополнительные сведения, для чего выделено 12 байт на каждого пользователя.
Сколько байт нужно для хранения сведений о 35 пользователях? В ответе запишите только целое число – количество байт.

Ответ: _____.

© СтатГрад 2017−2018 уч. г. Публикация в Интернете или печатных изданиях без письменного согласия СтатГрад запрещена

14 Исполнитель Редактор получает на вход строку цифр и преобразует её. Редактор может выполнять две команды, в обеих командах *v* и *w* обозначают цепочки цифр.

А) **заменить** (*v*, *w*).

Эта команда заменяет в строке первое слева вхождение цепочки *v* на цепочку *w*. Например, выполнение команды

заменить (111, 27)

преобразует строку 05111150 в строку 0527150.

Если в строке нет вхождений цепочки *v*, то выполнение команды **заменить** (*v*, *w*) не меняет эту строку.

Б) **нашлось** (*v*).

Эта команда проверяет, встречается ли цепочка *v* в строке исполнителя Редактор. Если она встречается, то команда возвращает логическое значение «истина», в противном случае возвращает значение «ложь». Строка исполнителя при этом не изменяется.

Цикл
ПОКА *условие*
  последовательность команд
КОНЕЦ ПОКА
выполняется, пока условие истинно.

В конструкции
ЕСЛИ *условие*
  ТО *команда1*
  ИНАЧЕ *команда2*
КОНЕЦ ЕСЛИ
выполняется *команда1* (если условие истинно) или *команда2* (если условие ложно).

Какая строка получится в результате применения приведённой ниже программы к строке, состоящей из 85 идущих подряд цифр 9? В ответе запишите полученную строку.

```
НАЧАЛО
ПОКА нашлось (666) ИЛИ нашлось (999)
  ЕСЛИ нашлось (666)
    ТО заменить (666, 9)
    ИНАЧЕ заменить (999, 6)
  КОНЕЦ ЕСЛИ
КОНЕЦ ПОКА
КОНЕЦ
```

Ответ: _____.

© СтатГрад 2017−2018 уч. г. Публикация в Интернете или печатных изданиях без письменного согласия СтатГрад запрещена

15

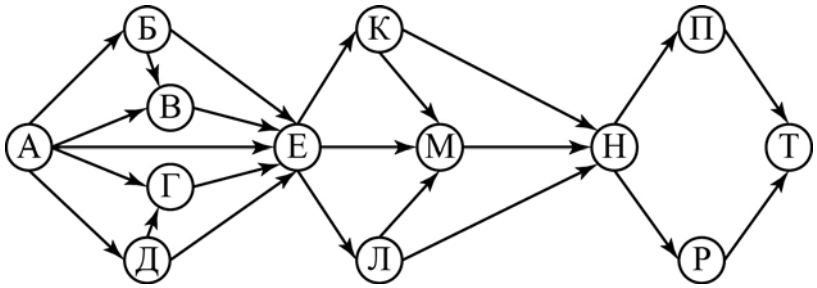

На рисунке – схема дорог, связывающих города А, Б, В, Г, Д, Е, К, Л, М, Н, П, Р, Т. По каждой дороге можно двигаться только в одном направлении, указанном стрелкой.
Сколько существует различных путей из города А в город Т?

Ответ: _____.

16 В системе счисления с основанием N запись числа 144_{10} оканчивается на 1 и содержит не менее трёх цифр. Чему равно число N?

Ответ: _____.

17 В языке запросов поискового сервера для обозначения логической операции «ИЛИ» используется символ «|», а для логической операции «И» – символ «&».
В таблице приведены запросы и количество найденных по ним страниц некоторого сегмента сети Интернет.

Запрос	**Найдено страниц (в тысячах)**
Линкор | Корвет	3320
Линкор & Корвет	1300
Линкор	2100

Какое количество страниц (в тысячах) будет найдено по запросу *Корвет*?
Считается, что все запросы выполнялись практически одновременно, так что набор страниц, содержащих все искомые слова, не изменялся за время выполнения запросов.

Ответ: _____.

© СтатГрад 2017−2018 уч. г. Публикация в Интернете или печатных изданиях без письменного согласия СтатГрад запрещена

18 На числовой прямой даны два отрезка: $P = [17, 46]$ и $Q = [22, 57]$. Отрезок A таков, что приведённая ниже формула истинна при любом значении переменной x:

$$\neg(x \in A) \to (((x \in P) \wedge (x \in Q)) \to (x \in A))$$

Какова **наименьшая** возможная длина отрезка A?

Ответ: _____.

19 Ниже представлен записанный на разных языках программирования фрагмент одной и той же программы. В программе описан одномерный целочисленный массив A; в представленном фрагменте программы обрабатываются элементы массива с индексами от 1 до 10.

Бейсик

```
n = 10
d = 6
FOR j = 1 TO d
  s = A(1)
  FOR i = 1 TO n-1
    A(i) = A(i+1)
  NEXT i
  A(10) = s
NEXT j
```

Паскаль

```
n := 10;
d := 6;
for j:=1 to d do begin
  s := A[1];
  for i:=1 to n-1 do begin
    A[i] := A[i+1];
  end;
  A[10] := s;
end;
```

C++

```
n = 10;
d = 6;
for (j = 1; j <= d; j++) {
  s = A[1];
  for (i = 1; i <= n-1; i++) {
    A[i] = A[i+1];
  }
  A[10] = s;
}
```

Алгоритмический язык

```
n := 10
d := 6
нц для j от 1 до d
  s := A[1]
  нц для i от 1 до n-1
    A[i] := A[i+1]
  кц
  A[10]:= s
кц
```

Python

```
n = 10
d = 6
for j in range(1,d+1):
  s = A[1];
  for i in range(1,n):
    A[i] = A[i+1]
  A[10] = s
```

Перед началом выполнения программы эти элементы массива имели значения 0, 1, 4, 9, 6, 5, 6, 8, 4, 1 (т.е. A[1] = 0; A[2] = 1; …; A[10] = 1).
Значение какого из этих элементов массива будет **наибольшим** после выполнения фрагмента программы? В ответе укажите индекс элемента – число от 1 до 10.

Ответ: _____.

© СтатГрад 2017−2018 уч. г. Публикация в Интернете или печатных изданиях без письменного согласия СтатГрад запрещена

20 Ниже на пяти языках программирования записан алгоритм. Получив на вход число *x*, этот алгоритм печатает два числа: *a* и *b*. Укажите **наибольшее** из таких чисел *x*, при вводе которых алгоритм печатает сначала 3, а потом 12.

Бейсик

```
DIM X, A, B AS INTEGER
INPUT X
A = 0: B = 0
WHILE X > 0
  A = A + 1
  IF X MOD 2 = 0 THEN
    B = B + X MOD 10
  END IF
  X = X \ 10
WEND
PRINT A
PRINT B
```

Паскаль

```
var x, a, b: integer;
begin
  readln(x);
  a := 0; b := 0;
  while x > 0 do
  begin
    a := a + 1;
    if x mod 2= 0 then
      b := b + x mod 10;
    x := x div 10;
  end;
  writeln(a); write(b);
end.
```

C++

```
#include <iostream>
using namespace std;
int main()
{
  int x, a, b;
  cin >> x;
  a = 0; b = 0;
  while (x > 0) {
    a = a+1;
    if (x%2 == 0) {
      b = b + x%10;
    }
    x = x / 10;
  }
  cout << a << endl << b << endl;
  return 0;
}
```

Алгоритмический язык

```
алг
нач
  цел x, a, b
  ввод x
  a := 0; b := 0
  нц пока x > 0
    a := a+1
    если mod(x,2)=0
      то b := b + mod(x,10)
    все
    x := div(x,10)
  кц
  вывод a, нс, b
кон
```

Python

```
x = int(input())
a=0; b=0
while x>0:
  a = a+1
  if x%2==0:
    b += x%10
  x = x//10
print(a, b)
```

Ответ: _____.

© СтатГрад 2017−2018 уч. г. Публикация в Интернете или печатных изданиях без письменного согласия СтатГрад запрещена

21 Напишите в ответе **наименьшее** значение входной переменной *k*, при котором программа выдаёт ответ 10. Для Вашего удобства программа приведена на пяти языках программирования.

Бейсик

```
DIM K, I AS LONG
INPUT K
I = 1
WHILE F(I) < K
  I = I + 1
WEND
PRINT I

FUNCTION F(N)
  F = N * N
END FUNCTION
```

C++

```
#include <iostream>
using namespace std;

long f(long n) {
  return n * n;
}

int main()
{
  long k, i;
  cin >> k;
  i = 1;
  while (f(i) < k)
    i++;
  cout << i;
  return 0;
}
```

Алгоритмический язык

```
алг
нач
  цел k, i
  ввод k
  i := 1
  нц пока f(i) < k
    i := i + 1
  кц
  вывод i
кон

алг цел f(цел n)
нач
  знач := n * n
кон
```

Паскаль

```
var
  k, i : longint;

function f(n: longint): longint;
begin
  f := n * n;
end;

begin
  readln(k);
  i := 1;
  while f(i) < k do
    i := i+1;
  writeln(i)
end.
```

Python

```
def f(n):
  return n*n

k = int(input())
i = 1
while f(i) < k:
  i += 1
print (i)
```

Ответ: _____.

© СтатГрад 2017−2018 уч. г. Публикация в Интернете или печатных изданиях без письменного согласия СтатГрад запрещена

22 Исполнитель Тренер преобразует число на экране.
У исполнителя есть две команды, которым присвоены номера:
1. Прибавить 1
2. Прибавить 2
Первая команда увеличивает число на экране на 1, вторая увеличивает его на 2.
Программа для исполнителя Тренер – это последовательность команд.
Сколько существует программ, для которых при исходном числе 1 результатом является число 12?

Ответ: _____.

23 Сколько существует различных наборов значений логических переменных $x_1, x_2, \ldots x_9$, $y_1, y_2, \ldots y_9$, которые удовлетворяют всем перечисленным ниже условиям?
$(x_1 \to x_2) \wedge (y_1 \to y_2) = 1$
$(x_2 \to x_3) \wedge (y_2 \to y_3) = 1$
…
$(x_8 \to x_9) \wedge (y_8 \to y_9) = 1$
В ответе **<u>не нужно</u>** перечислять все различные наборы значений переменных $x_1, x_2, \ldots x_9, y_1, y_2, \ldots y_9$, при которых выполнена данная система равенств. В качестве ответа Вам нужно указать количество таких наборов.

Ответ: _____.

© СтатГрад 2017−2018 уч. г. Публикация в Интернете или печатных изданиях без письменного согласия СтатГрад запрещена

Часть 2

Для записи ответов на задания этой части (24–27) используйте отдельный лист. Запишите сначала номер задания (24, 25 и т. д.), а затем полное решение. Ответы записывайте чётко и разборчиво.

24 Даны целые числа A и B, $0 \le B \le A$. Последовательно вычисляются значения $A - 1$, $A - 1 - 2$, $A - 1 - 2 - 3$ и т. д. Необходимо вывести **наибольшее** из этих значений, которое меньше B.

Для решения этой задачи ученик написал программу, но, к сожалению, его программа неправильная.

Ниже эта программа для Вашего удобства приведена на пяти языках программирования.

Паскаль

```
var a, b, s, k: integer;
begin
  read(a,b);
  if not ((0<=b) and (b<=a)) then
    writeln('Неверные данные')
  else begin
    s := a;
    k := 0;
    while s > b do begin
      s := s-k;
      k := k+1;
    end;
    writeln(k)
  end
end.
```

Python

```
a = int(input())
b = int(input())
if not 0<=b<=a:
  print("Неверные данные")
else:
  s = a
  k = 0
  while s > b:
    s = s-k
    k = k+1
  print(k)
```

Алгоритмический язык

```
алг
нач
  цел a, b, s, k
  ввод a, b
  если не 0<=b<=a
    то
      вывод "Неверные данные"
    иначе
      s := a
      k := 0
      нц пока s > b
        s := s-k
        k := k+1
      кц
      вывод k
  все
кон
```

Бейсик

```
DIM A,B,S,K AS INTEGER
INPUT A, B
IF NOT (0<=B AND B<=A) THEN
  PRINT "Неверные данные"
ELSE
  S = A
  K = 0
  WHILE S > B
    S = S - K
    K = K + 1
  WEND
  PRINT K
END IF
END
```

© СтатГрад 2017−2018 уч. г. Публикация в Интернете или печатных изданиях без письменного согласия СтатГрад запрещена

C++

```
#include <iostream>
using namespace std;
int main(){
  int a, b, s, k;
  cin >> a >> b;
  if (!(0<=b && b<=a))
    cout << "Неверные данные";
  else {
    s = a;
    k = 0;
    while (s > b) {
        s = s-k;
        k = k+1;
    }
    cout << k;
  }
  return 0;
}
```

Последовательно выполните следующее.

1. Напишите, что выведет эта программа при вводе чисел 6 и 2.
2. Приведите пример таких значений *A* и *B*, при вводе которых программа выведет правильный числовой ответ.
3. Найдите в программе все ошибки (их может быть одна или несколько).

Для каждой ошибки выпишите строку, в которой она допущена, и приведите эту же строку в исправленном виде.

Достаточно указать ошибки и способ их исправления для одного языка программирования.

Обратите внимание: Вам нужно исправить приведённую программу, а не написать свою. Вы можете только заменять ошибочные строки, но не можете удалять строки или добавлять новые. Заменять следует только ошибочные строки: за исправления, внесённые в строки, не содержащие ошибок, баллы будут снижаться

© СтатГрад 2017−2018 уч. г. Публикация в Интернете или печатных изданиях без письменного согласия СтатГрад запрещена

25 Дан массив, содержащий 2018 положительных целых чисел, меньших 10000. Необходимо найти и вывести **минимальный** из тех элементов этого массива, десятичная и шестнадцатеричная запись которых заканчивается одним и тем же символом. Если таких чисел в массиве нет, ответ считается равным 10000. Например, для массива из четырёх элементов, равных 80, 91, 162 и 250, в ответе должно получиться 80. В шестнадцатеричном виде эти числа записываются как 50, 5B, A2 и FA. Последний символ в десятичной и шестнадцатеричной записи совпадает у первого и третьего числа, меньшее из них – первое, то есть 80.

Исходные данные объявлены так, как показано ниже. Запрещается использовать переменные, не описанные ниже, но разрешается не использовать часть из описанных.

Бейсик

```
CONST N=2018
DIM A(N) AS INTEGER
DIM I, M, K AS INTEGER
FOR I = 1 TO N
    INPUT A(I)
NEXT I
…
END
```

Python

```
# допускается также использо-
# вание целочисленных
# переменных m, k
a = []
N = 2018
for i in range(0, N):
    a.append(int(input()))
…
```

Алгоритмический язык

```
алг
нач
    цел N=2018
    целтаб a[1:N]
    цел i, m, k
    нц для i от 1 до N
        ввод a[i]
    кц
    …
кон
```

Паскаль

```
const
    N=2018;
var
    a: array [1..N] of integer;
    i, m, k: integer;
begin
    for i:=1 to N do
        readln(a[i]);
    …
end.
```

C++

```
#include <iostream>
using namespace std;
const int N = 2018;
int main(){
    int a[N];
    int i, m, k;
    for (i=0; i<N; i++)
        cin >> a[i];
    …
    return 0;
}
```

© СтатГрад 2017−2018 уч. г. Публикация в Интернете или печатных изданиях без письменного согласия СтатГрад запрещена

В качестве ответа необходимо привести фрагмент программы, который должен находиться на месте многоточия. Вы можете записать решение также на другом языке программирования (укажите название и версию языка программирования). В этом случае Вы должны использовать те же самые исходные данные и переменные, какие были предложены в условии.

26 Два игрока, Петя и Ваня, играют в следующую игру. Перед игроками лежит куча камней. Игроки ходят по очереди, первый ход делает Петя. За один ход игрок может добавить в кучу **один** камень или увеличить количество камней в куче в **три** раза. Например, имея кучу из 15 камней, за один ход можно получить кучу из 16 или 45 камней. У каждого игрока, чтобы делать ходы, есть неограниченное количество камней.

Игра завершается в тот момент, когда количество камней в куче становится не менее 37. Победителем считается игрок, сделавший последний ход, то есть первым получивший кучу, в которой будет 37 или больше камней.

В начальный момент в куче было S камней, $1 \le S \le 36$.

Будем говорить, что игрок имеет ***выигрышную стратегию***, если он может выиграть при любых ходах противника. Описать стратегию игрока – значит описать, какой ход он должен сделать в любой ситуации, которая ему может встретиться при различной игре противника.

Выполните следующие задания. Во всех случаях обосновывайте свой ответ.

1. У кого из игроков есть выигрышная стратегия при $S = 12$? Опишите эту стратегию.
2. Укажите два таких значения S, при которых у Пети есть выигрышная стратегия, причём Петя не может выиграть за один ход, но Петя может выиграть своим вторым ходом независимо от того, как будет ходить Ваня. Для каждого из указанных значений S опишите выигрышную стратегию Пети.
3. Укажите значение S, при котором у Вани есть выигрышная стратегия, позволяющая ему выиграть первым или вторым ходом при любой игре Пети, однако у Вани нет стратегии, которая позволит ему гарантированно выиграть 1-м ходом.

   Для указанного значения S опишите выигрышную стратегию Вани. Постройте в виде рисунка или таблицы дерево всех партий, возможных при этой выигрышной стратегии Вани. На рёбрах дерева указывайте, кто делает ход, в узлах – количество камней в позиции.

© СтатГрад 2017−2018 уч. г. Публикация в Интернете или печатных изданиях без письменного согласия СтатГрад запрещена

27 Дан набор из N целых положительных чисел. Для каждого числа вычисляется сумма двух последних цифр в его десятичной записи (для однозначных чисел предпоследняя цифра считается равной нулю). Необходимо определить, какая сумма при этом получается реже всего (но не менее одного раза). Если таких сумм несколько, необходимо вывести **наименьшую** из них.

Напишите эффективную по времени и по памяти программу для решения этой задачи.

Программа считается эффективной по времени, если при увеличении количества исходных чисел N в k раз время работы программы увеличивается не более чем в k раз.

Программа считается эффективной по памяти, если память, необходимая для хранения всех переменных программы, не превышает 1 Кбайт и не увеличивается с ростом N.

Максимальная оценка за правильную (не содержащую синтаксических ошибок и дающую правильный ответ при любых допустимых входных данных) программу, эффективную по времени и по памяти, – 4 балла.

Максимальная оценка за правильную программу, эффективную только по времени или только по памяти, – 3 балла.

Максимальная оценка за правильную программу, не удовлетворяющую требованиям эффективности, – 2 балла.

Вы можете сдать **одну** или **две** программы решения задачи. Если Вы сдадите две программы, каждая из них будет оцениваться независимо от другой, итоговой станет **бóльшая** из двух оценок.

Перед текстом программы кратко опишите алгоритм решения. Укажите использованный язык программирования и его версию.

Описание входных и выходных данных

В первой строке входных данных задаётся количество чисел N ($1 \le N \le 1000$). В каждой из последующих N строк записано одно натуральное число, не превышающее 10000.

Пример входных данных:

```
5
14
417
123
3
4841
```

Пример выходных данных для приведённого выше примера входных данных:

```
3
```

Суммы двух последних цифр для чисел из данного набора равны 5, 8, 5, 3, 5. Реже других (по одному разу) встречаются 8 и 3, в ответе выводится меньшая из этих сумм.

© СтатГрад 2017−2018 уч. г. Публикация в Интернете или печатных изданиях без письменного согласия СтатГрад запрещена